Vzájomná poloha dvoch kružníc

Vzájomná poloha	Počet spoločných bodov	Vzdialenosť stredov - d
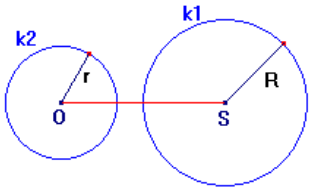		
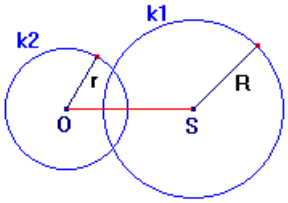		
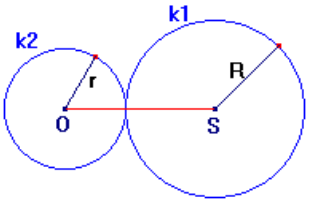		
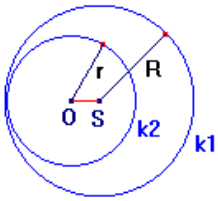		
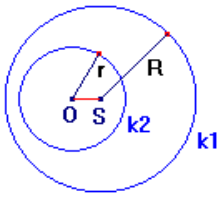		
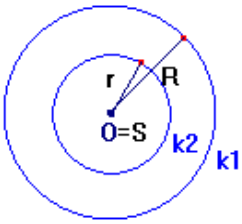		

1. Načrtni vzájomné polohy kružníc a urč počet spoločných bodov

Vzdialenosť medzi stredmi kružníc	Počet spoločných bodov		
	žiadne	jeden	dva
|OK| > 17			
|OK| = 12			
|OK| = 9			
|OK| < 1			